EDUCACIÓN MATEMÁTICA - CLASE 2
SEGUNDOS BÁSICOS - SEMANA 23

3

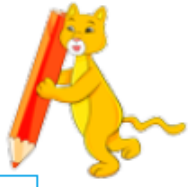

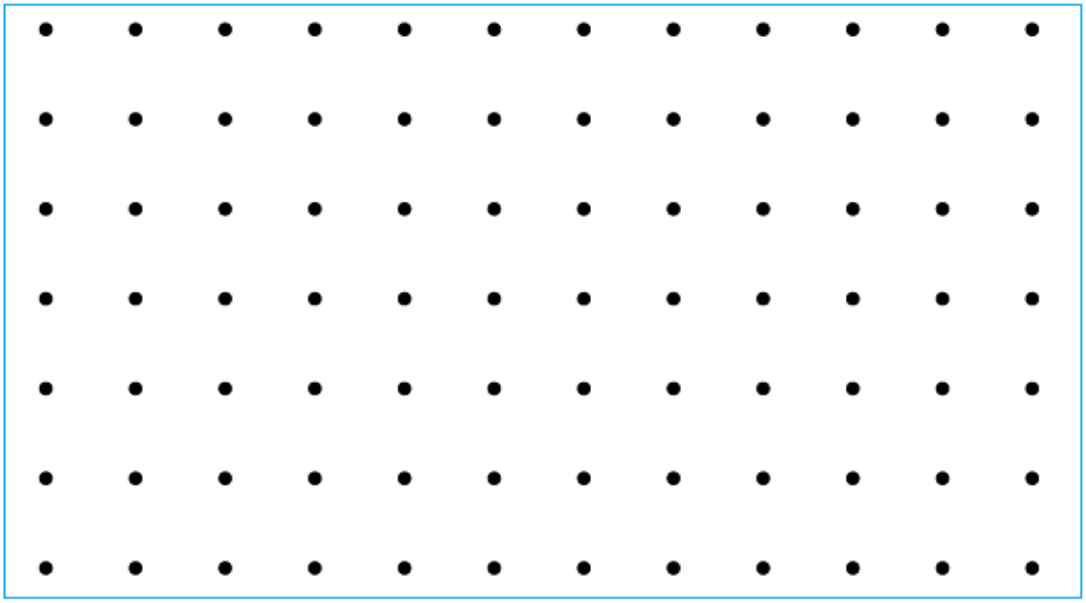

Conectemos estos puntos usando líneas rectas para formar ▲, ▭ y ■.

4

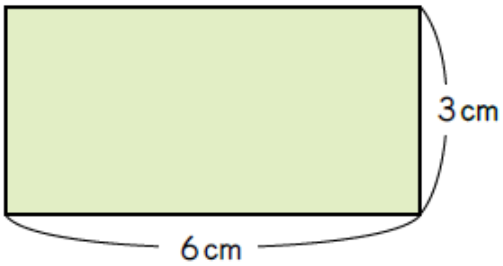

Usa un rectángulo de papel para formar las siguientes figuras.

a) 2 rectángulos

b) 2 cuadrados

c) 4 triángulos

5

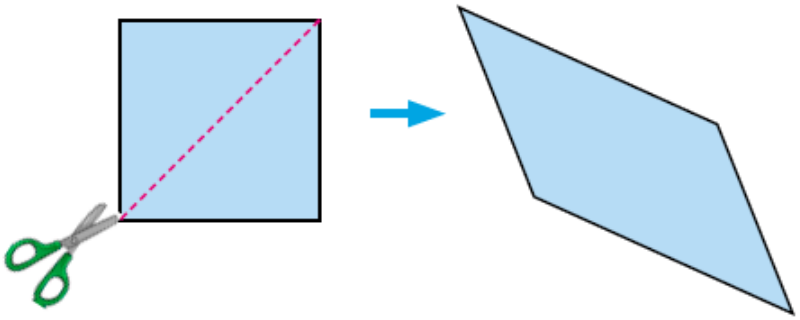

Cortemos rectángulos y cuadrados por las líneas punteadas.

Haciendo patrones

1

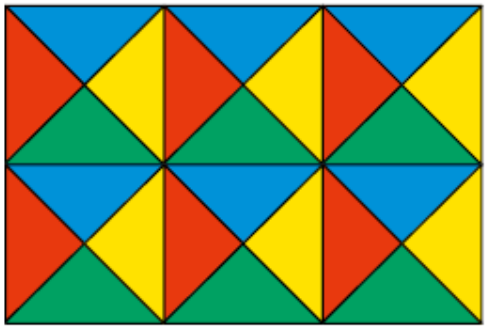

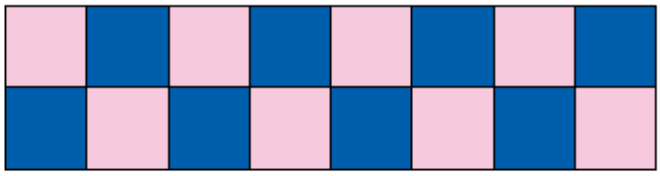

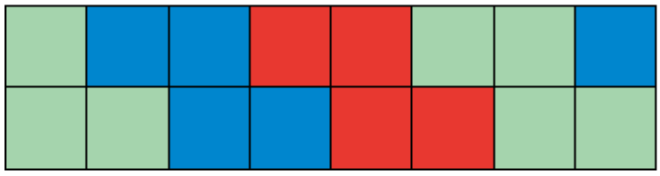

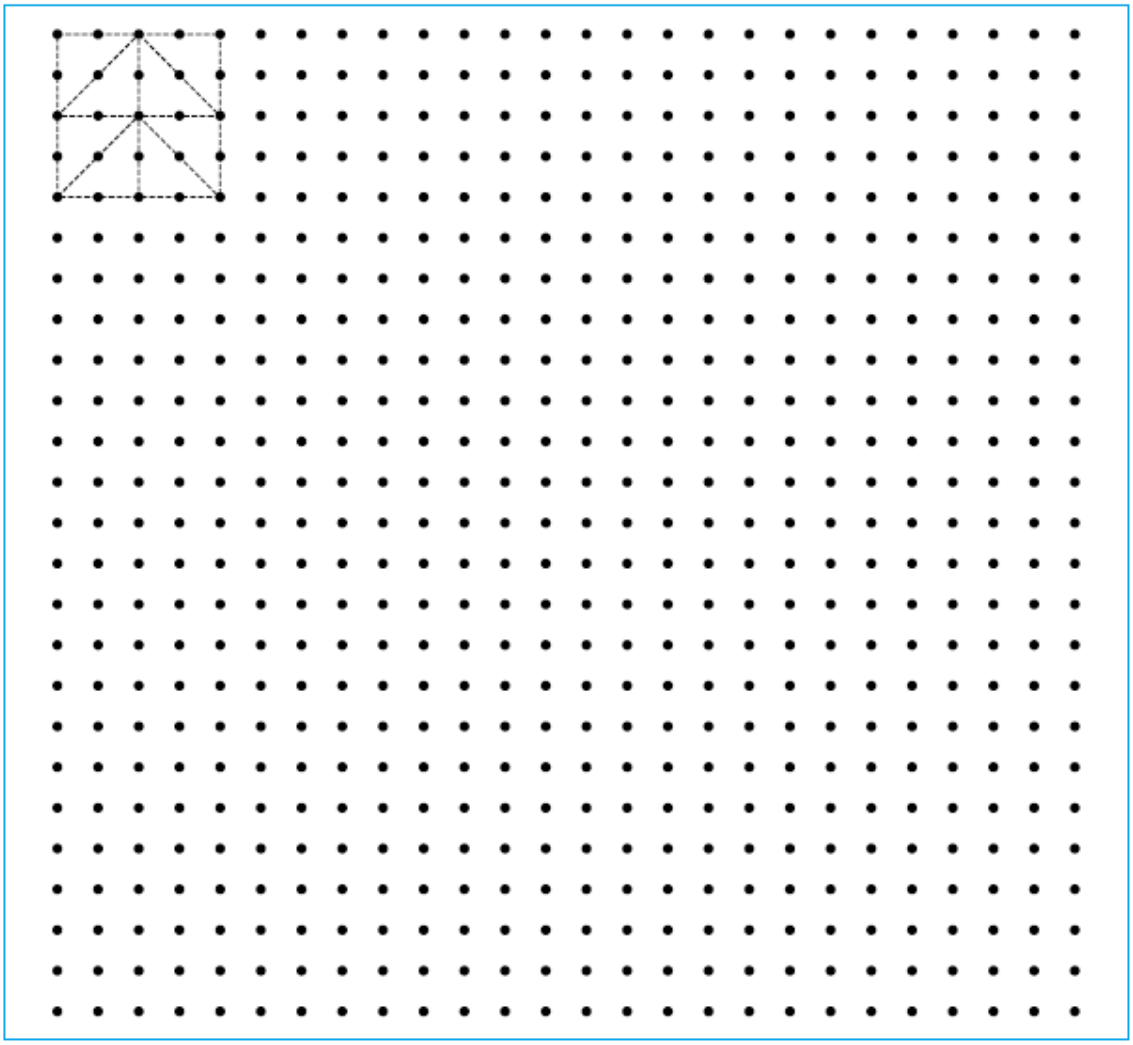

Hagamos patrones con figuras.

Ejercicios

1

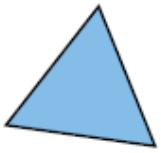

Completa.

☐ Esquinas.

☐ Lados.

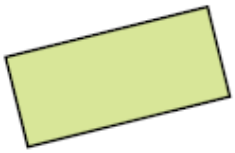

☐ Esquinas.

☐ Lados.

2

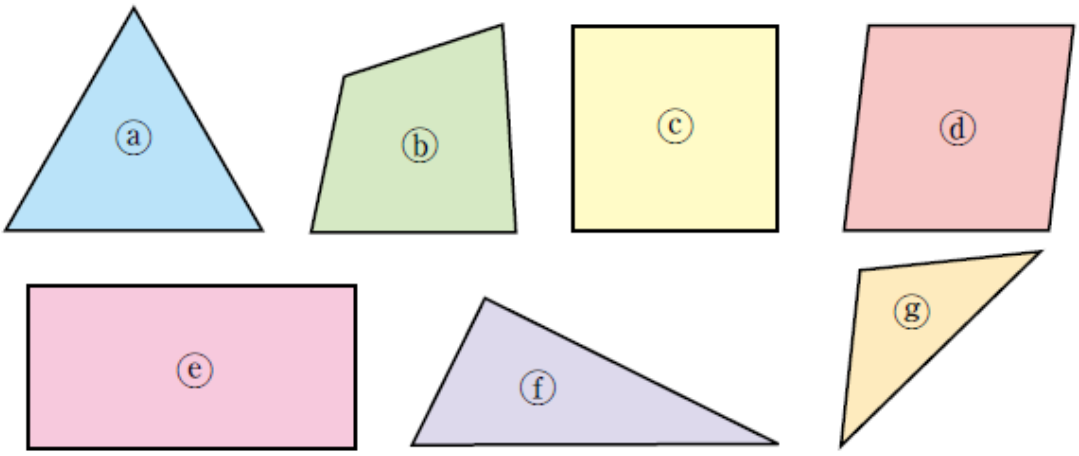

¿Cuáles son cuadrados y cuales son rectángulos?