GUÍA MATEMÁTICA

1. Dibuja un objeto que esté:

a) Delante de ti

b) Detrás de ti

c) A tu derecha

d) A tu izquierda

2.

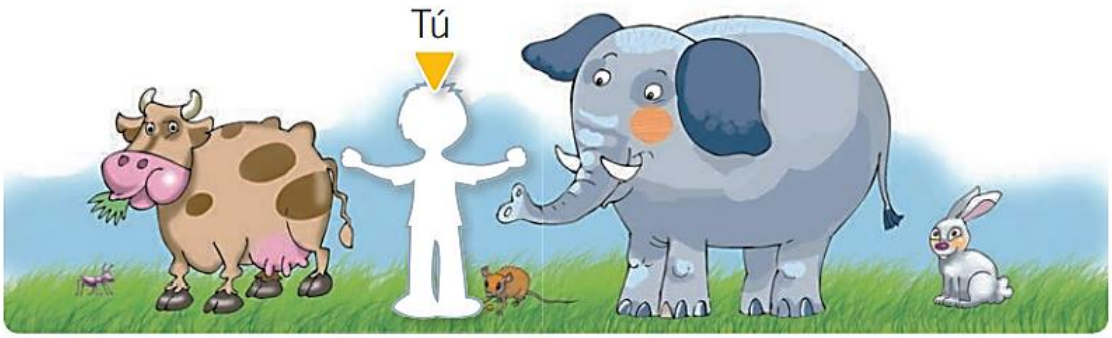

Observa la imagen y encierra **derecha** o **izquierda**, según corresponda.

a. La vaca está a mi izquierda / derecha.

b. El conejo está a mi izquierda / derecha