GUÍA MATEMÁTICA

1.

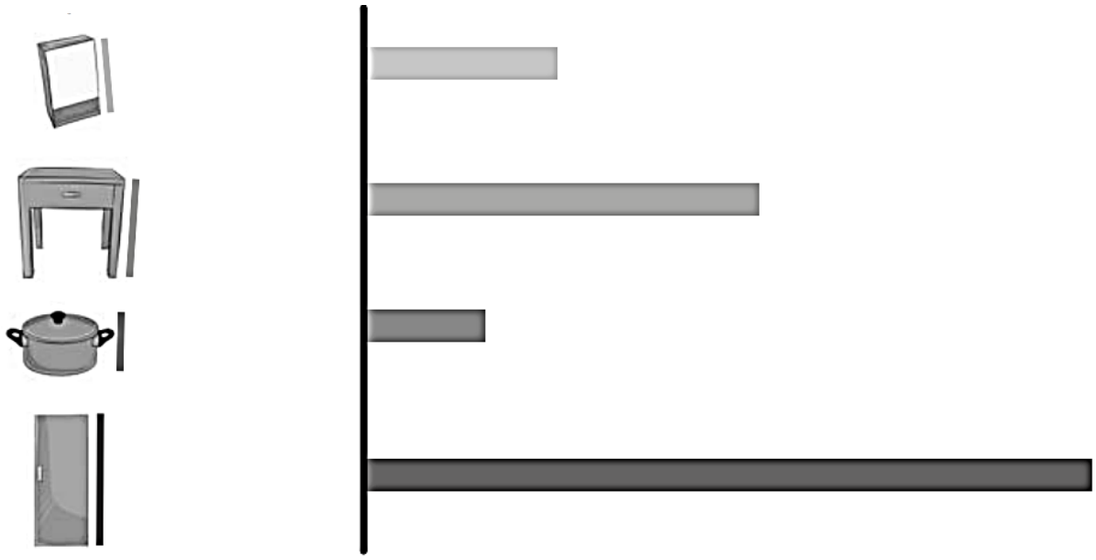

Observa y compara.

a)

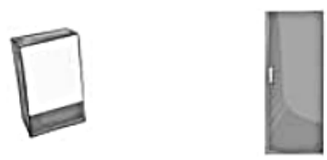

¿Cuál es más largo? Marca.

b)

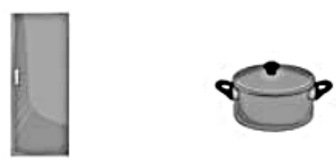

¿Cuál es más corto?

c)

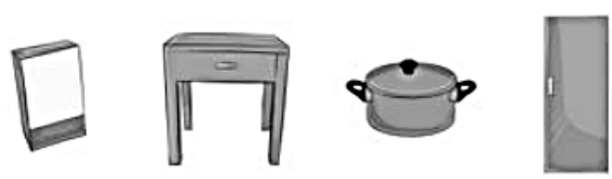

¿Cuál es el más largo de todos?

d)

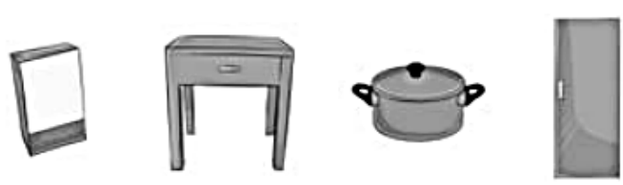

¿Cuál es el más corto de todos?

2.

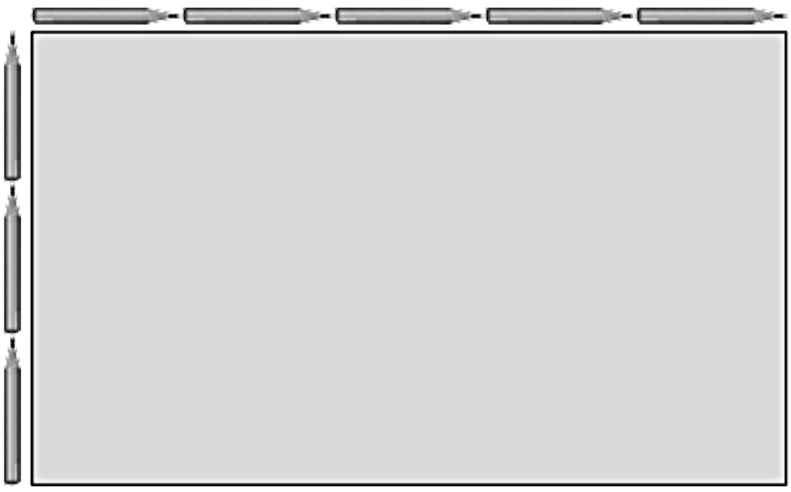

Observa y escribe el largo y ancho de este rectángulo.

Largo: ☐ lápices.

Ancho: ☐ lápices.

3.

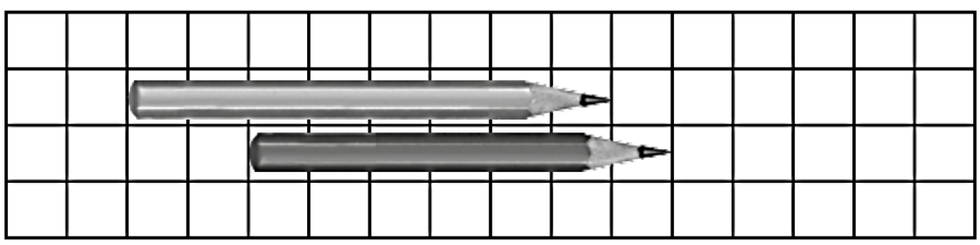

Observa y registra la longitud de cada lápiz

☐ 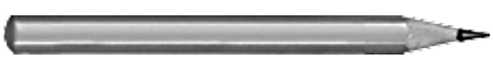

☐ 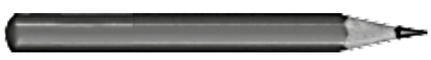

4.

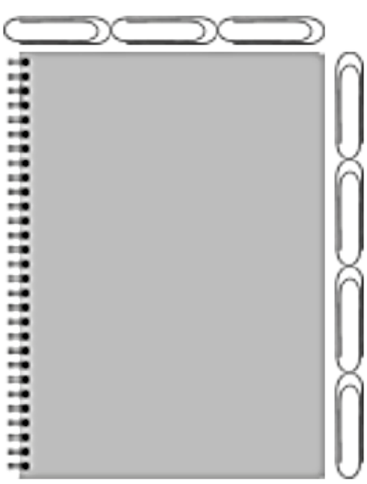

Observa y registra el largo y ancho de este cuaderno

Largo: ☐ clips.

Ancho: ☐ clips.