Colegio Aurora de Chile
CORMUN RANCAGUA

GUÍA MATEMÁTICA

1.

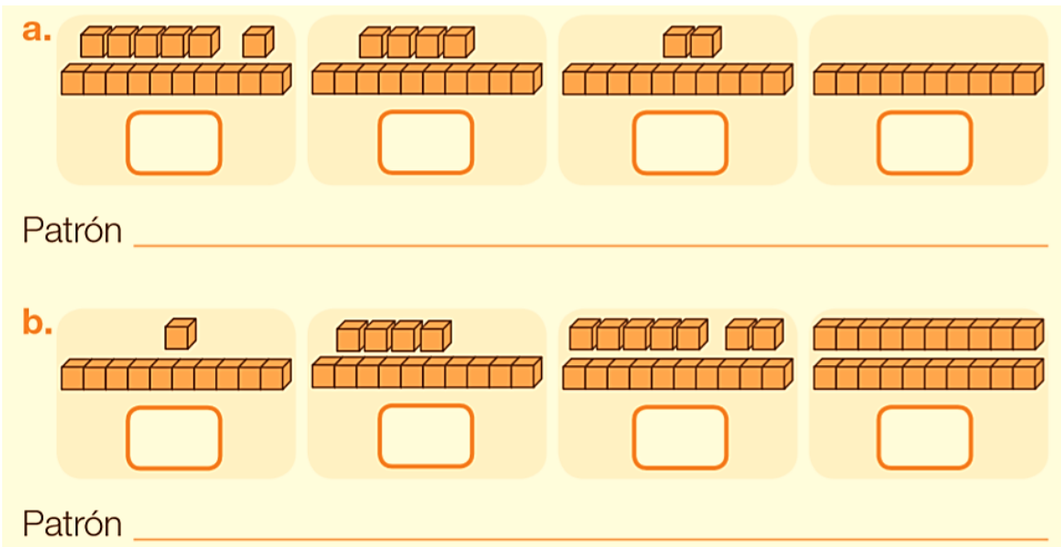

Escribe el número y describe un patrón.

2.

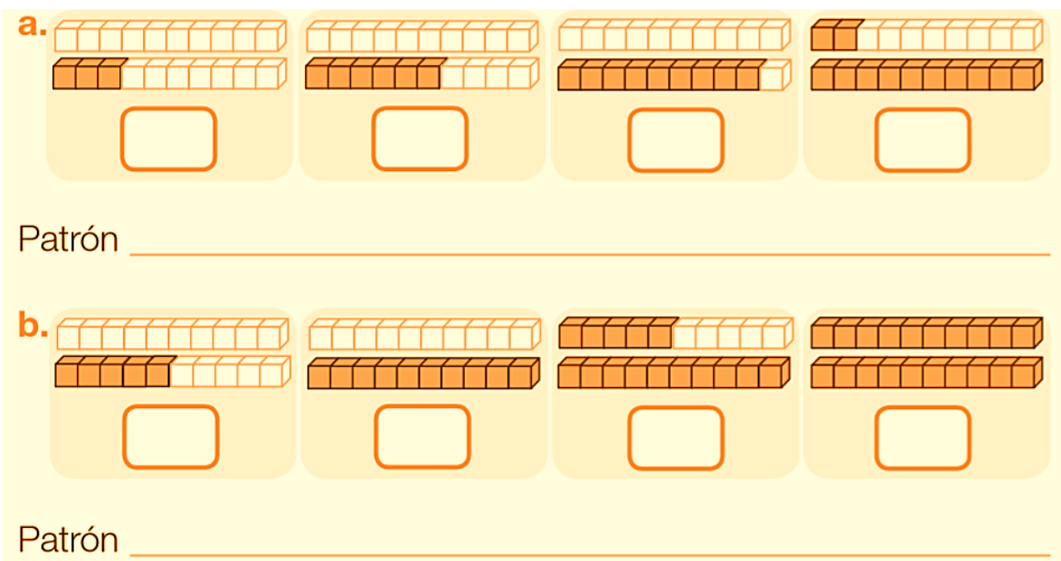

Escribe los cubos pintados y describe un patrón.

3. Escribe el número y pinta el patrón

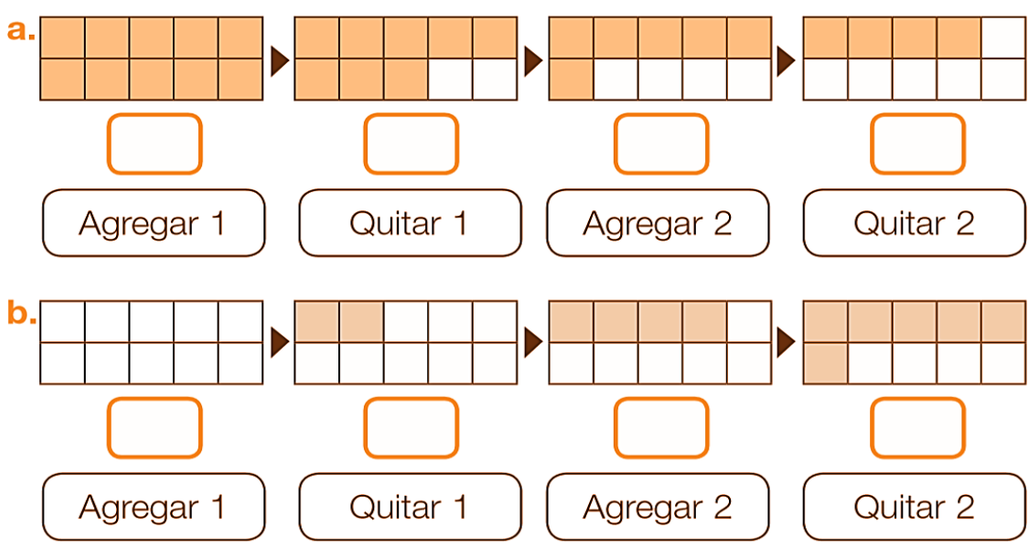

c.

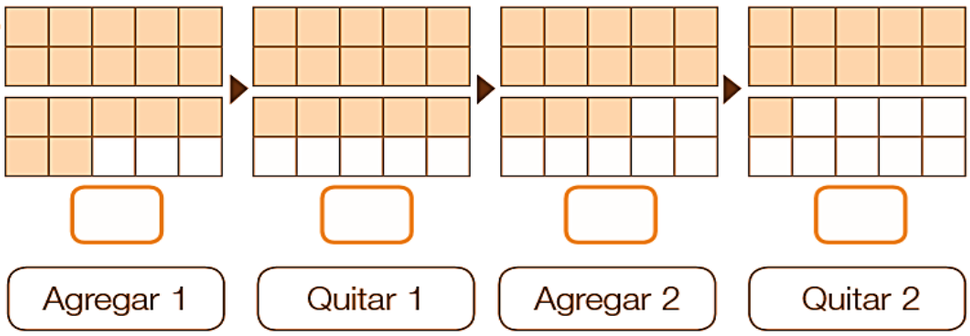

d.

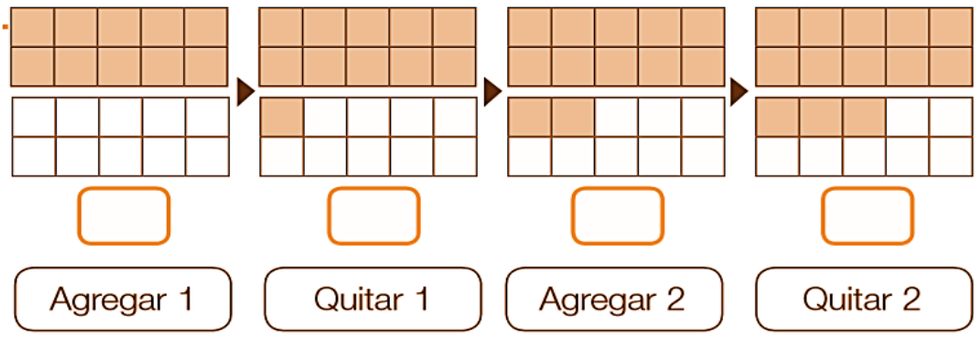

4. Escribe un patrón.

a. 20 18 16 14 12

Patrón _____

b. 4 8 12 16 20

Patrón _____

c. 18 17 16 15 14

Patrón _____

5. Escribe un patrón y crea una secuencia.

a. Patrón ▶ _____

b. Patrón ▶ _____

c. Patrón ▶ _____