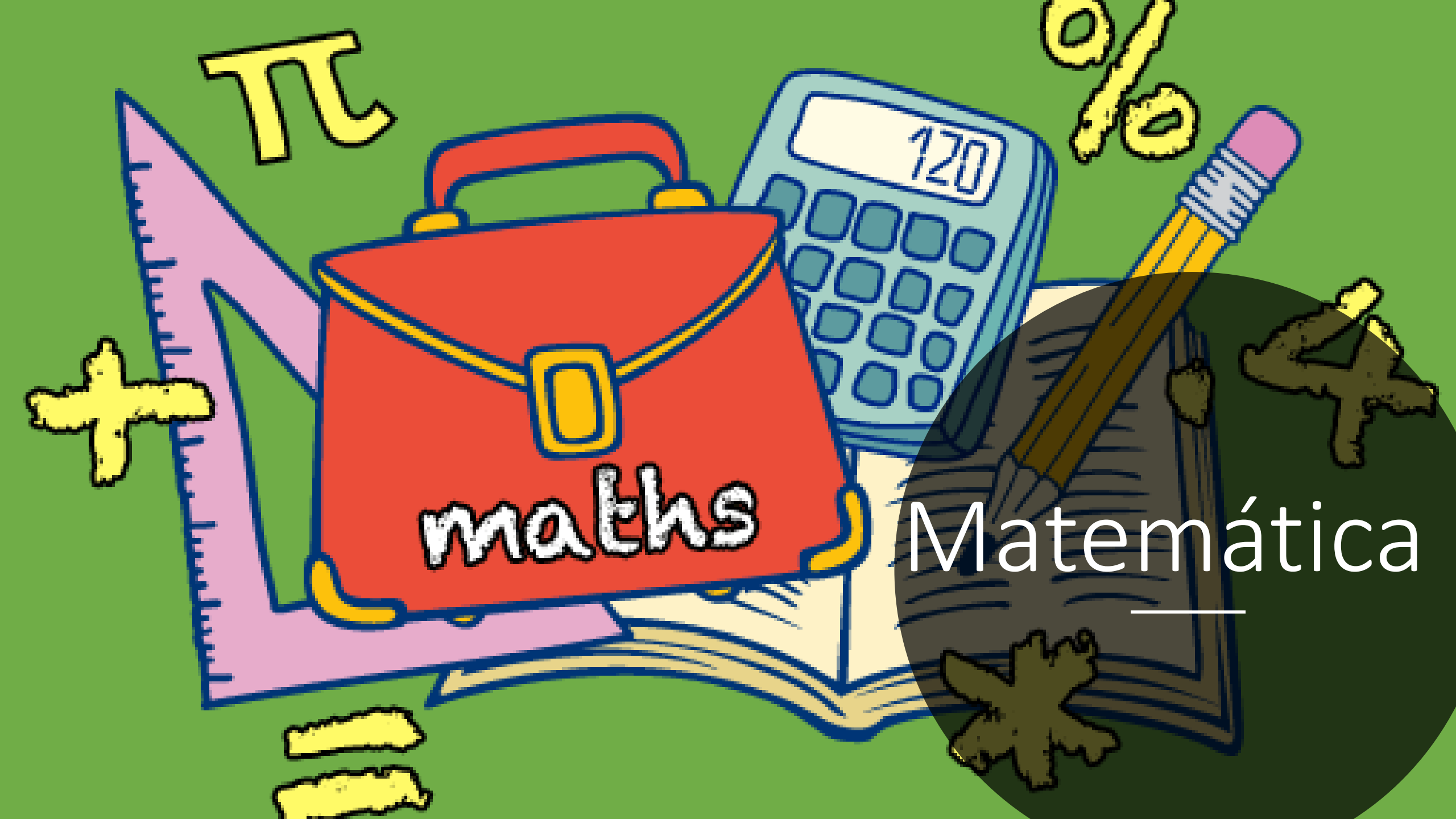

Matemática

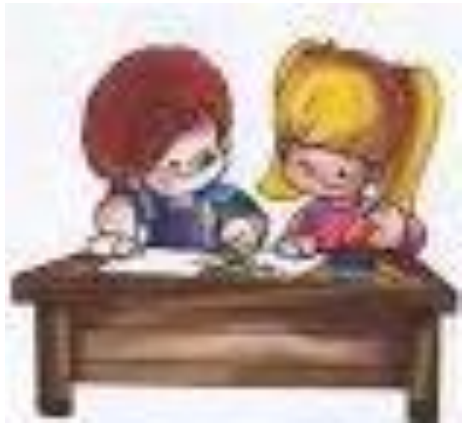

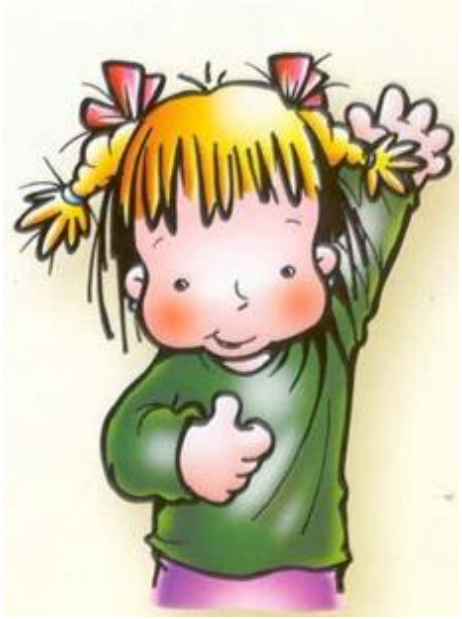

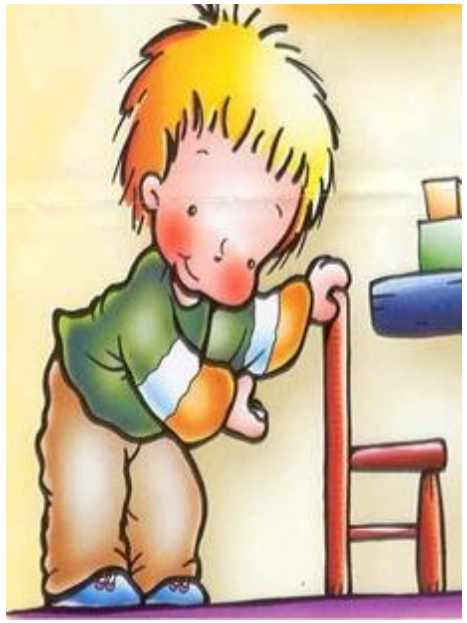

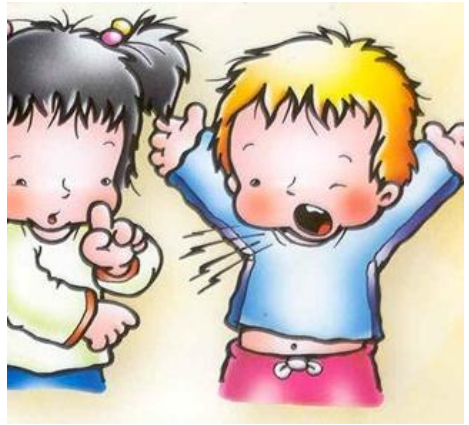

RECORDAMOS LAS NORMAS.

- Levantar la mano para opinar.
- Escuchar atentamente a la profesora.
- Sentarse adecuadamente.
- No comer en la sala.
- Sacar lápiz y goma cuando la profesora lo indique.

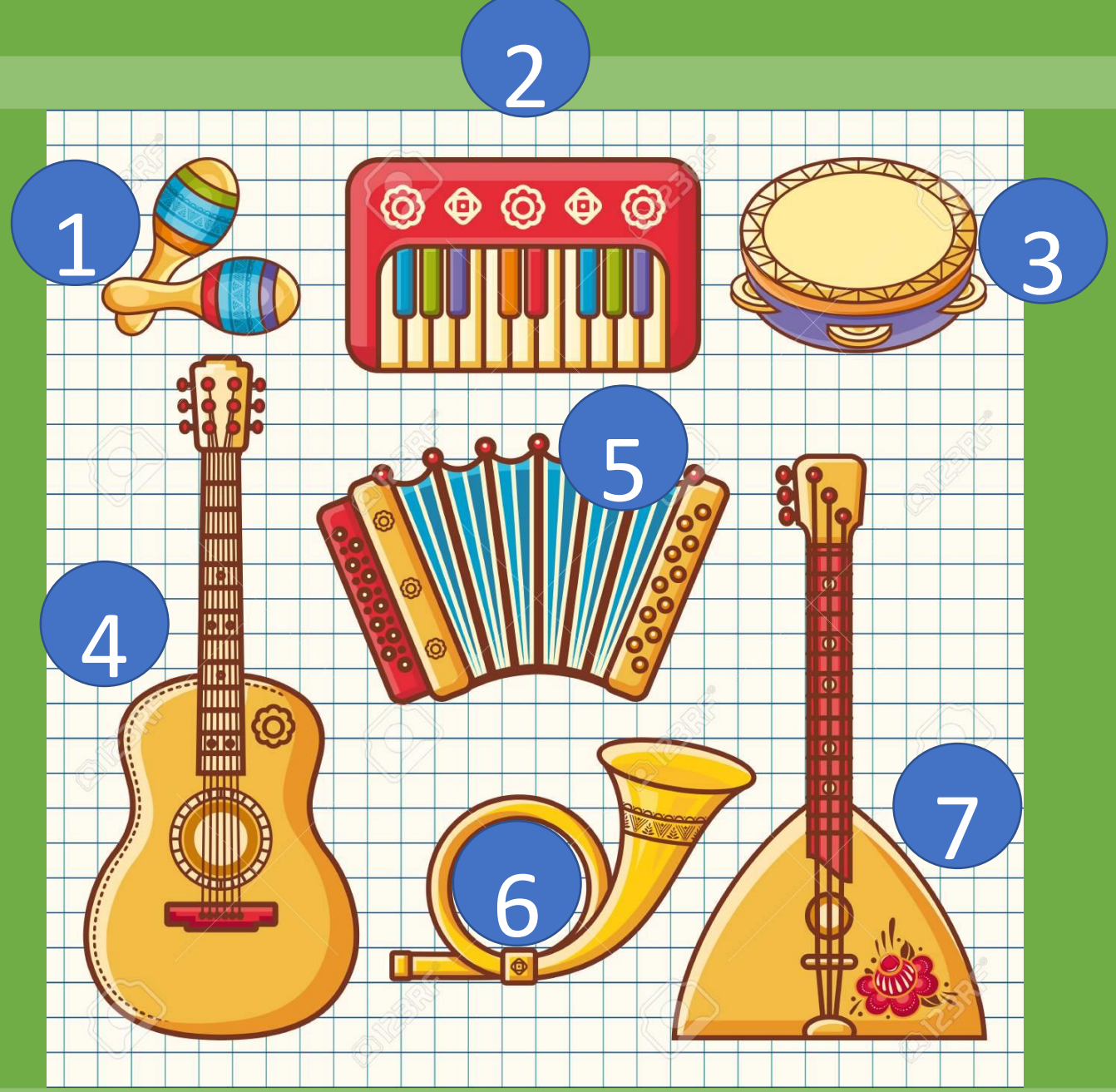
1
2
3
4
5
6
7

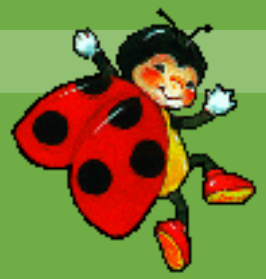

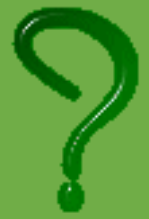

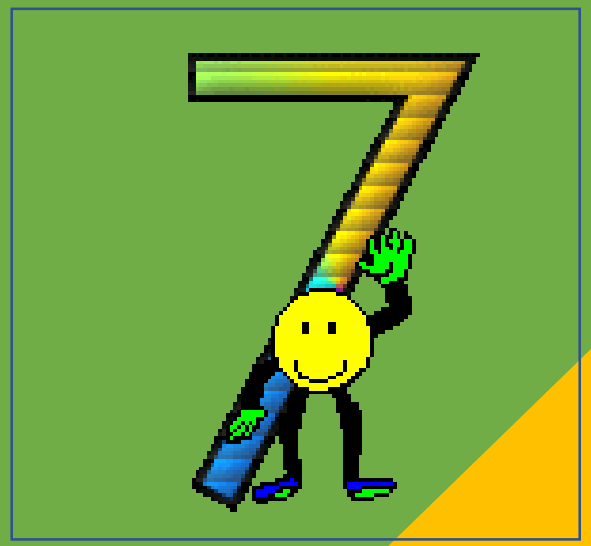

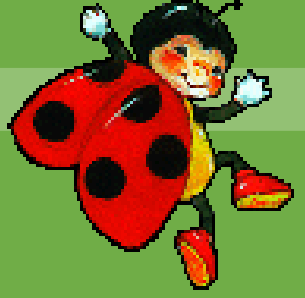

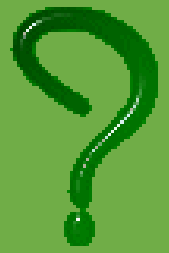

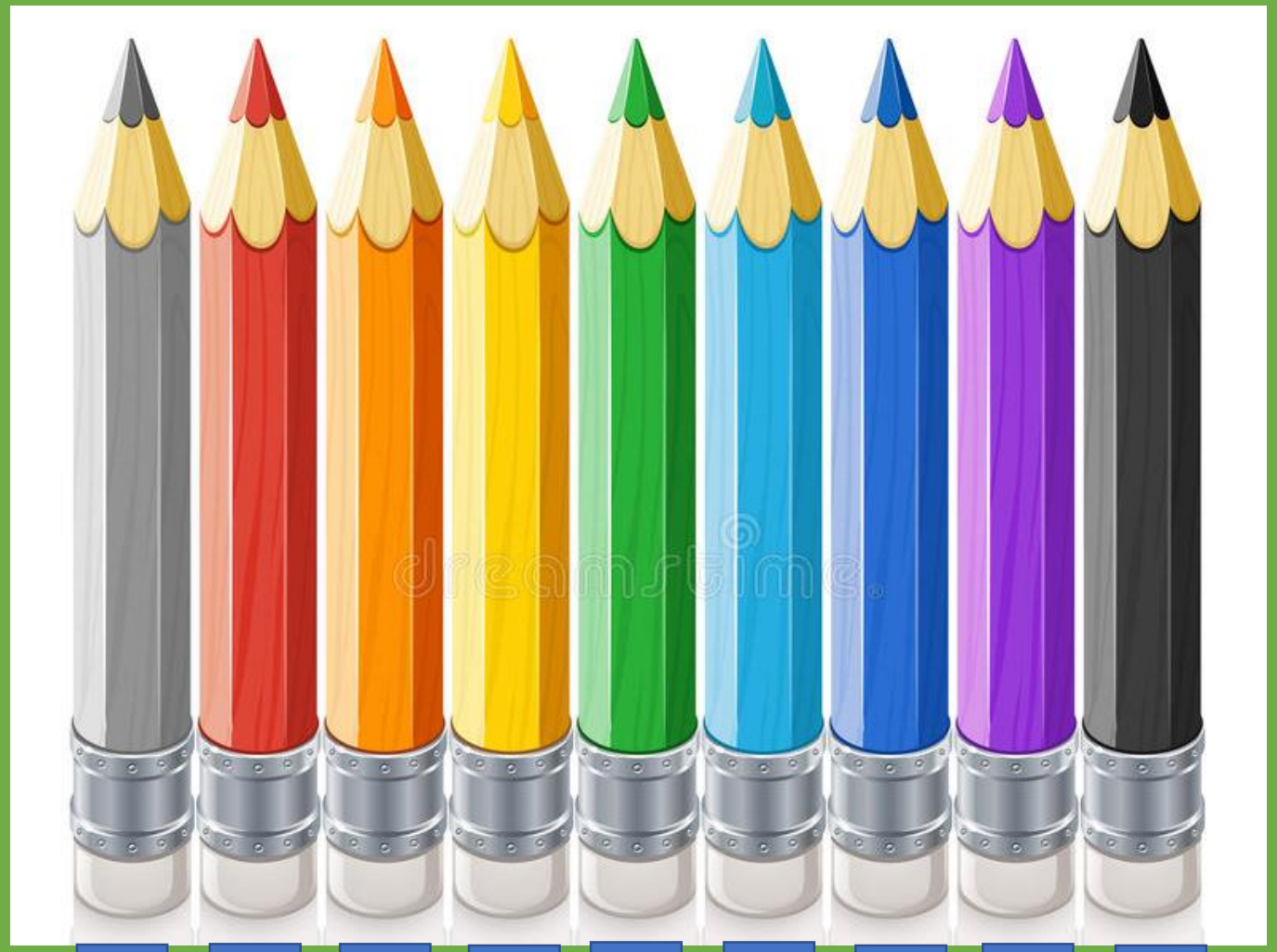
1
2
3
4
5
6
7
8
9

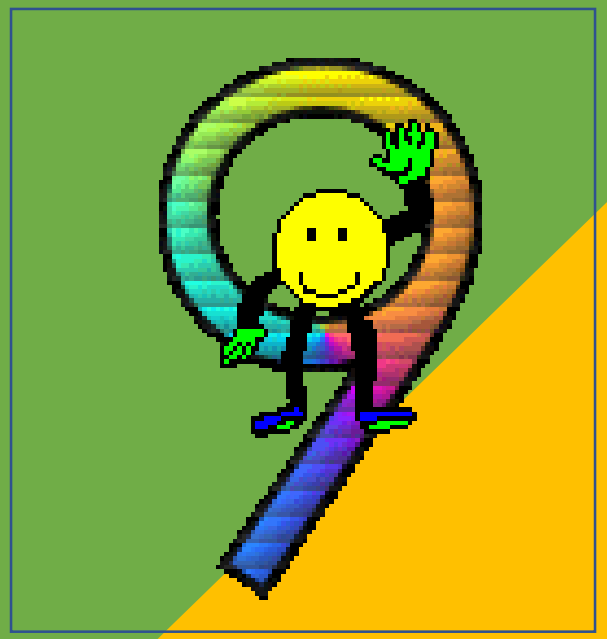

Objetivo

Escribir los números del 1 al 15 y practicar el conteo de los objetos de colecciones con no más de 15 elementos, a través de guía, manifestando curiosidad e interés por el aprendizaje.

Ruta de aprendizaje

Contar elementos → Trabajo en guías → Revisamos y nos evaluamos

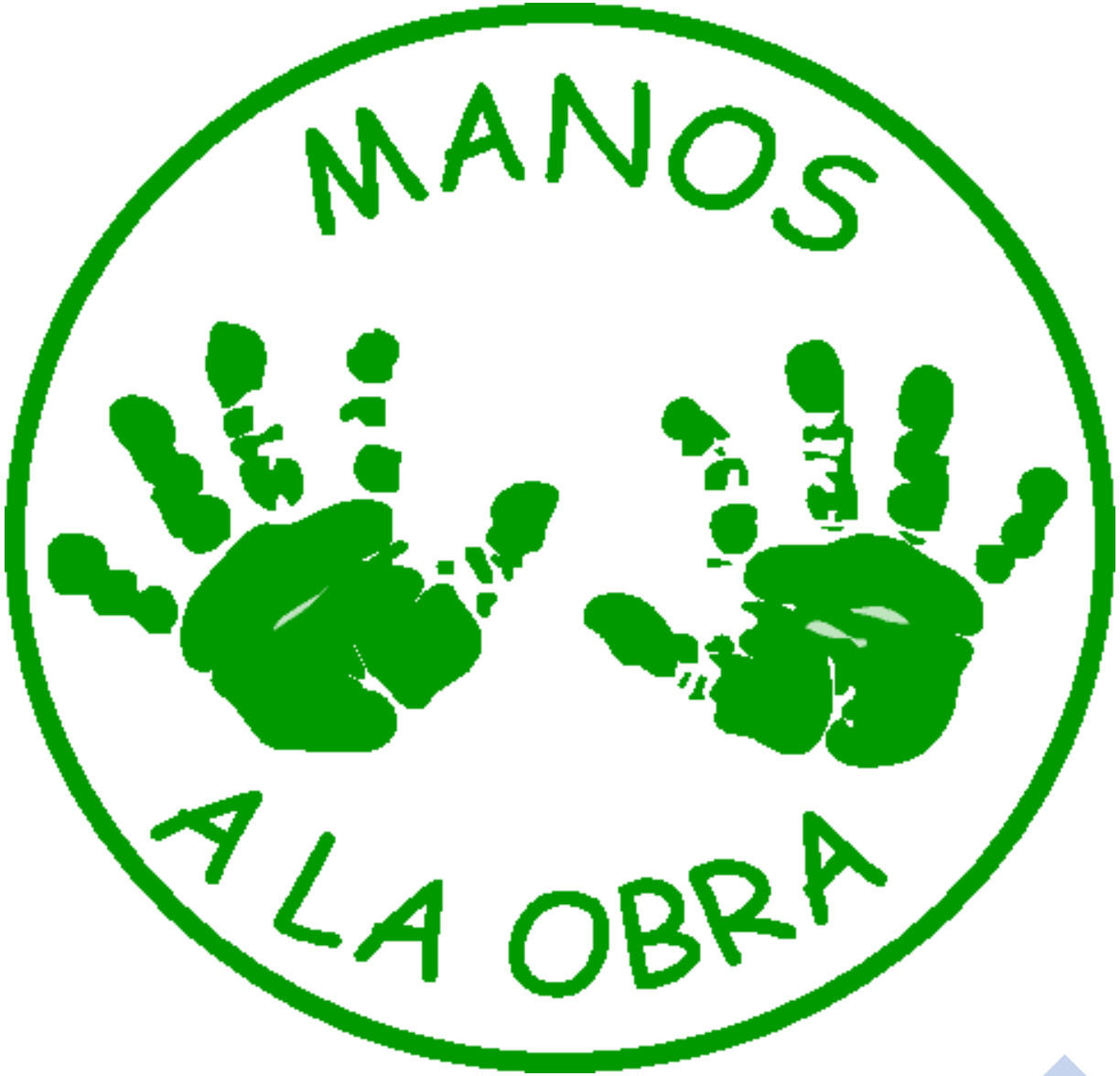
MANOS
A LA OBRA

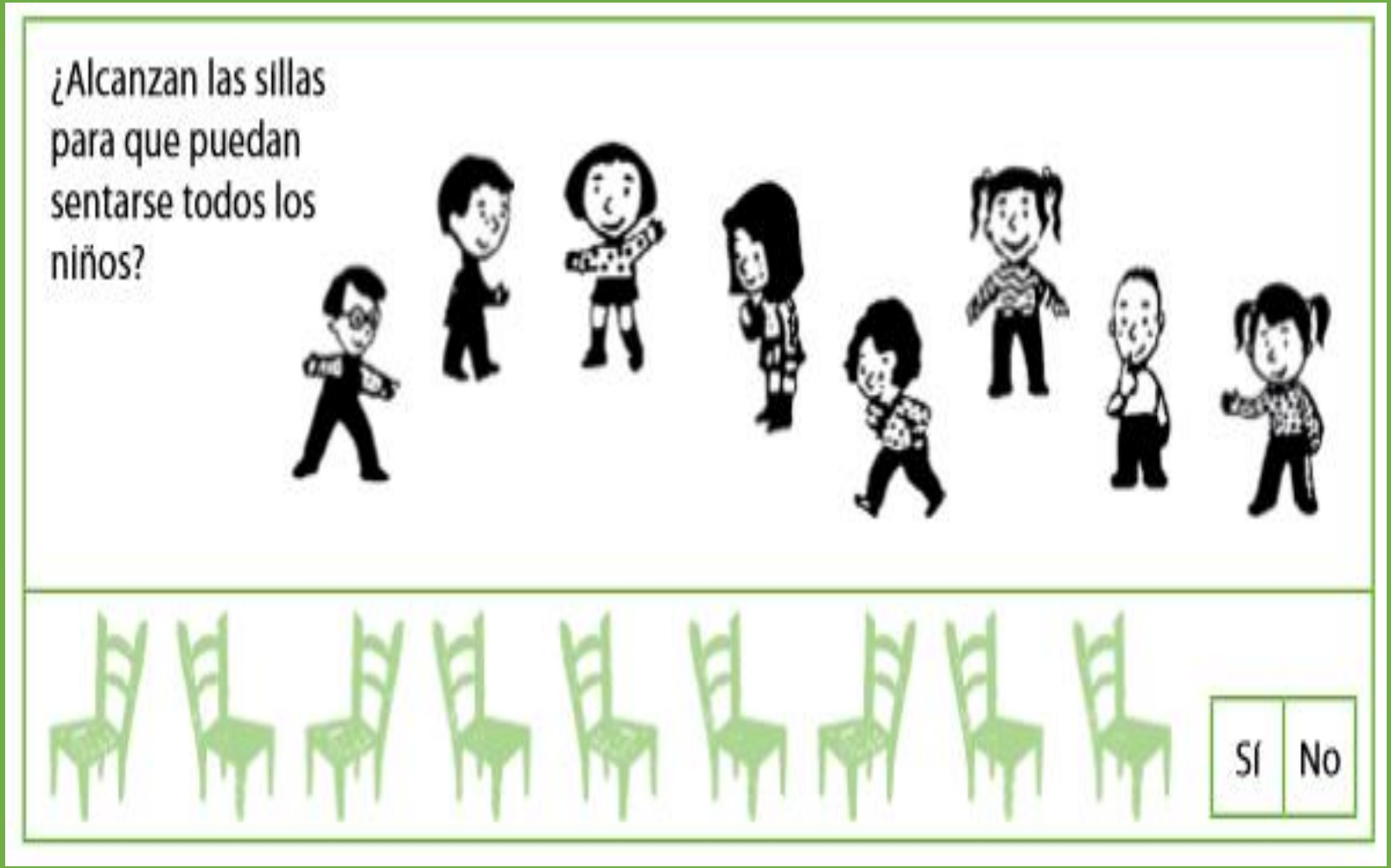
¿Alcanzan las sillas para que puedan sentarse todos los niños?
Sí
No

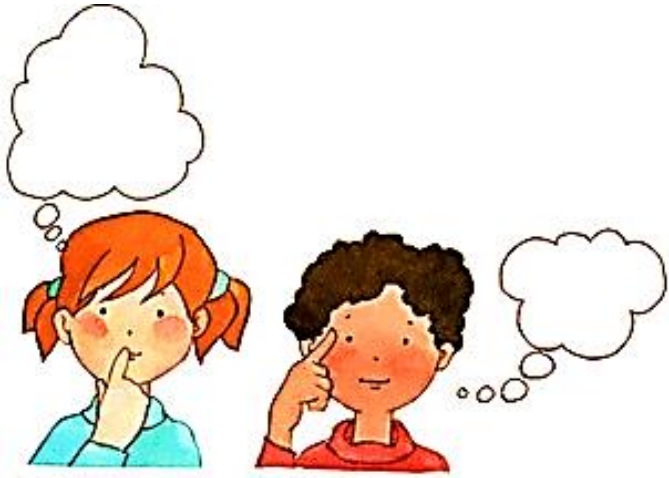

¿Alcanzan los sombreros para todos los niños sin que sobren?

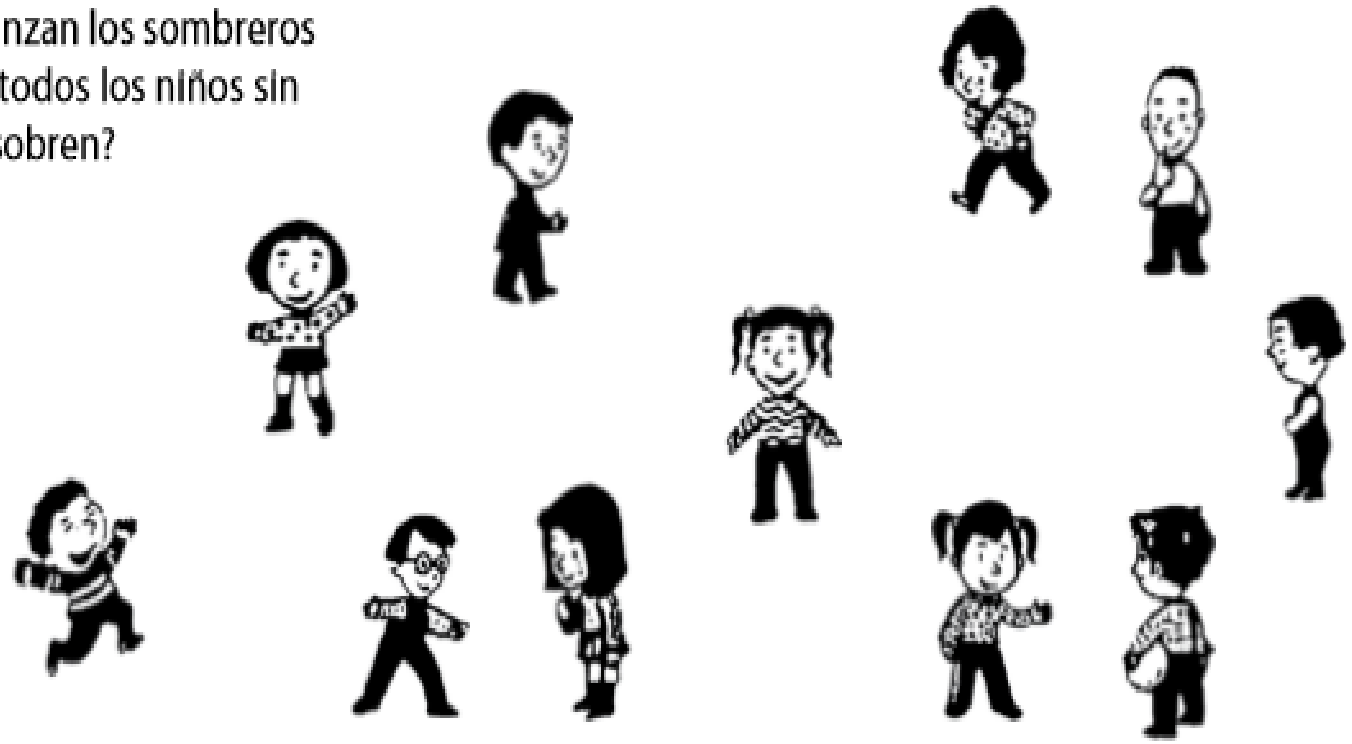

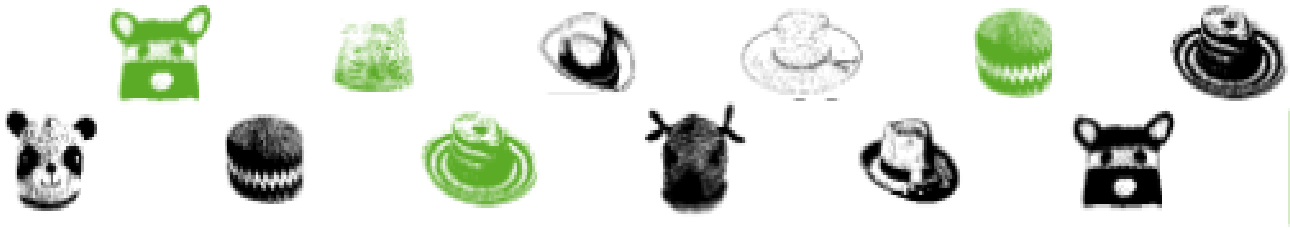

Sí	No

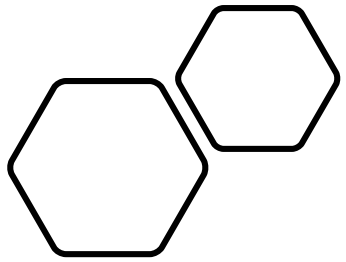

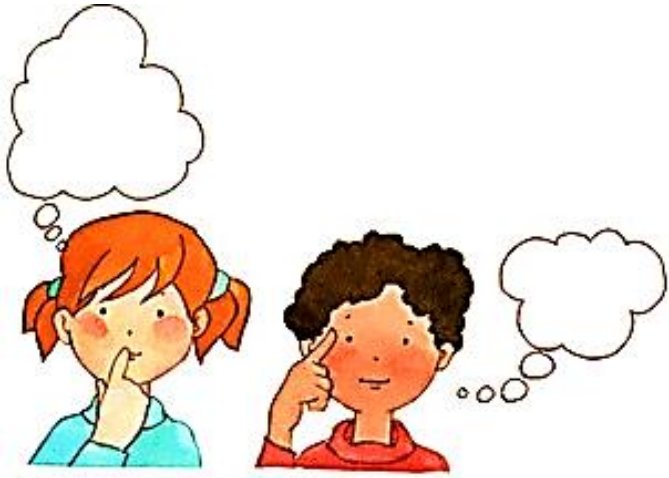

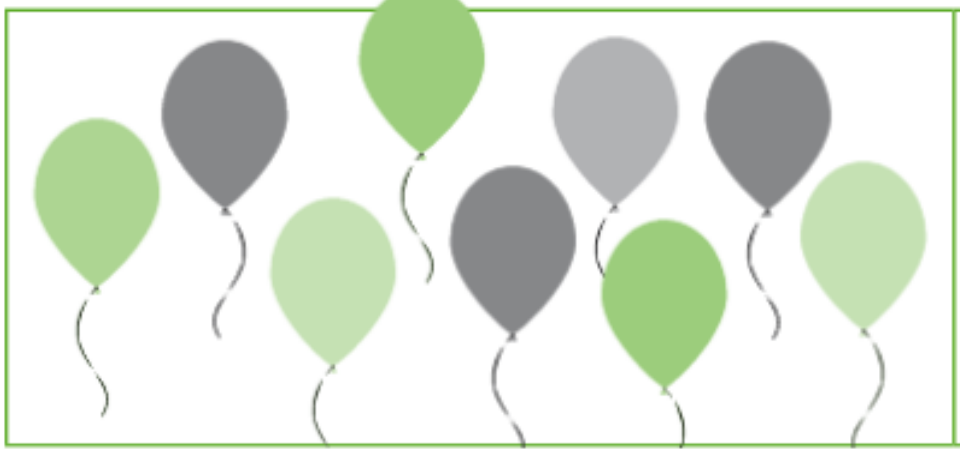

¿Cuántos globos hay?

Hay _____ globos.

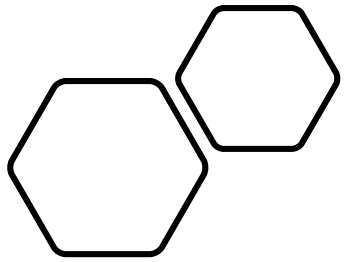

Anota en los recuadros la cantidad de puntitos que hay arriba.

1	2		4			7			10

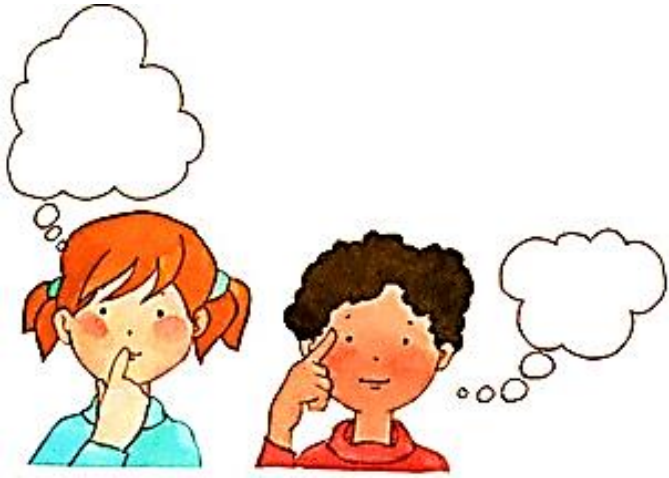

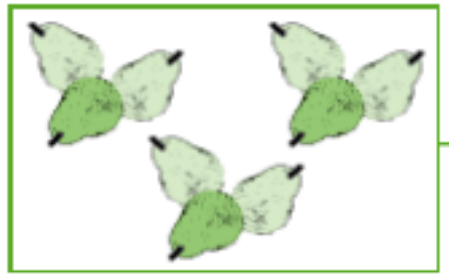

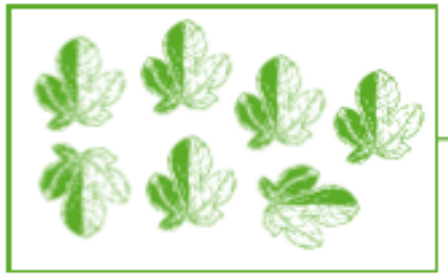

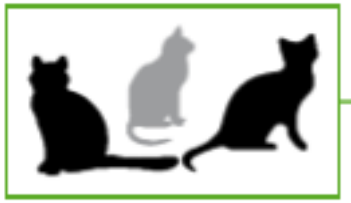

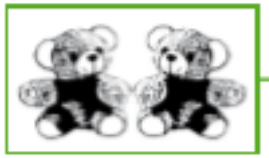

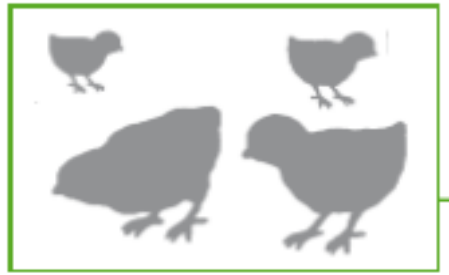

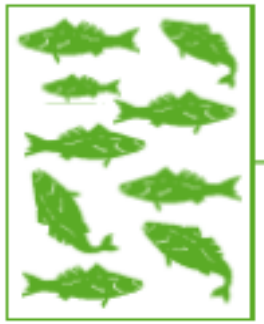

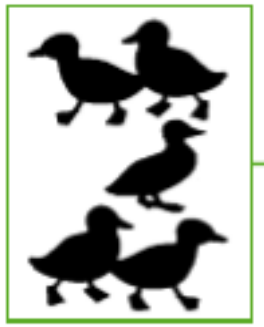

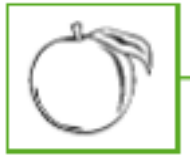

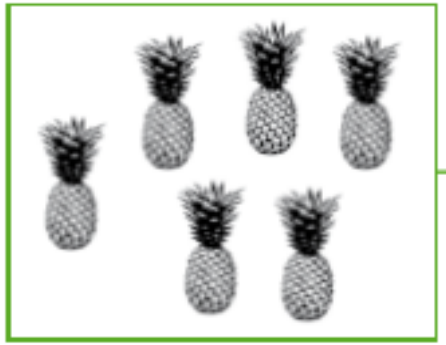

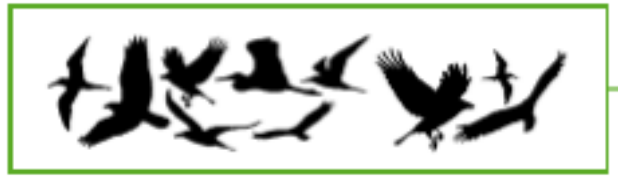

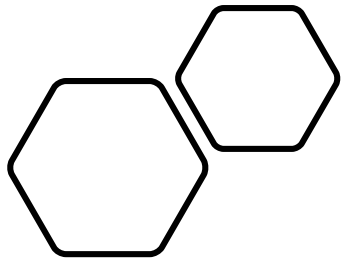

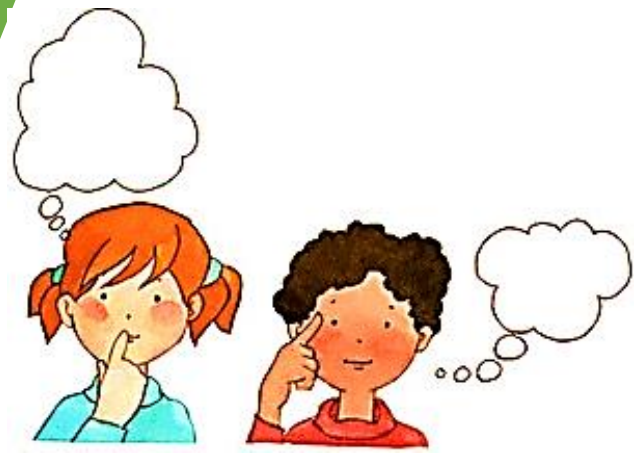

Cuenta las figuras de cada tarjeta y escribe el número en el cuadradito correspondiente:

Cuenta las estrellas y los círculos que se encuentran dentro del recuadro y anota los números correspondientes dentro de las figuras grandes que están fuera:

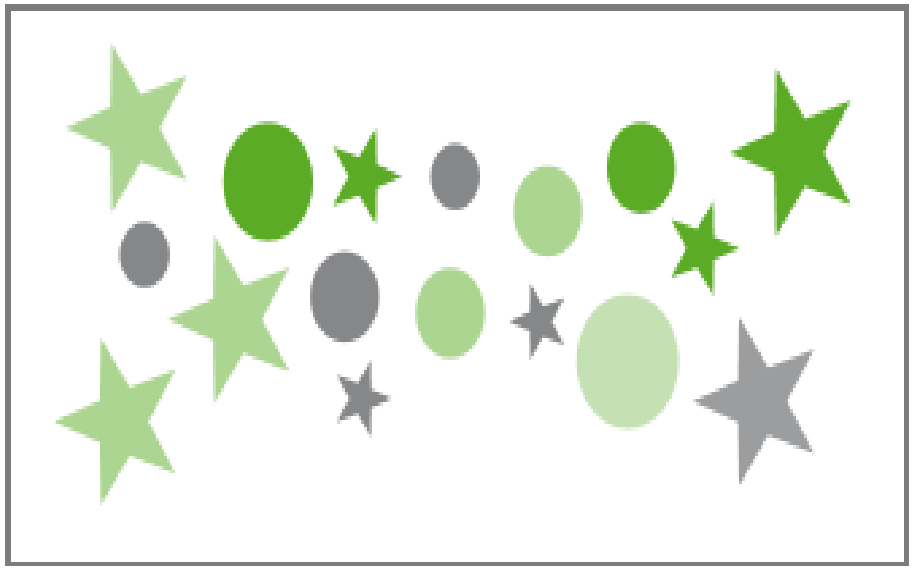

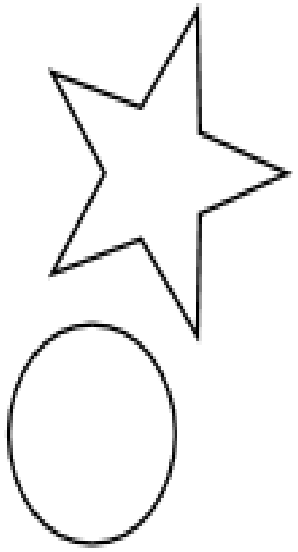

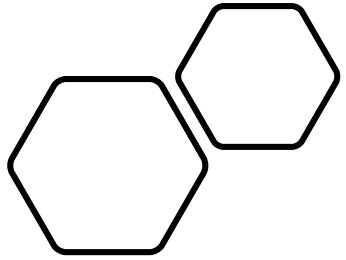

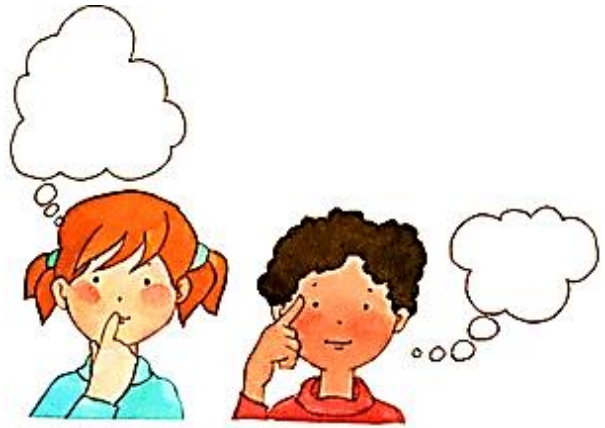

Escribe los números como lo indican las flechas, partiendo de los puntitos de color:

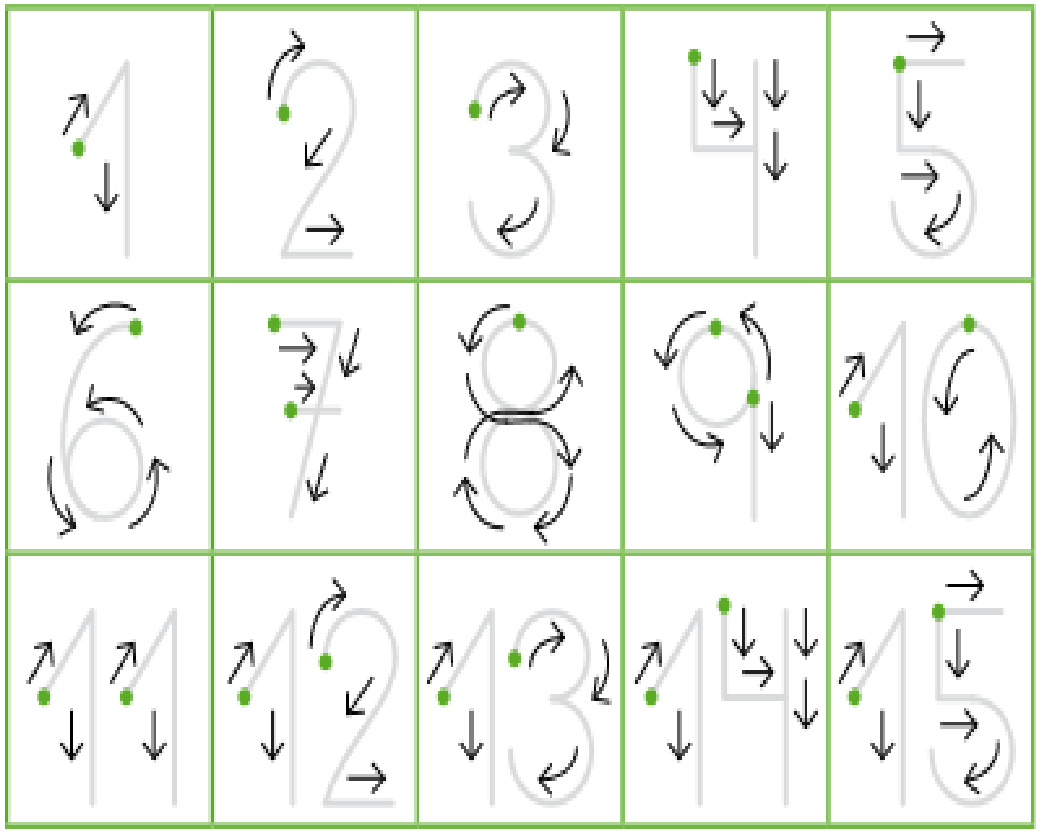

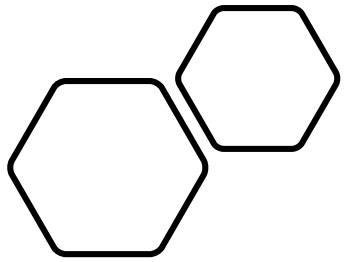

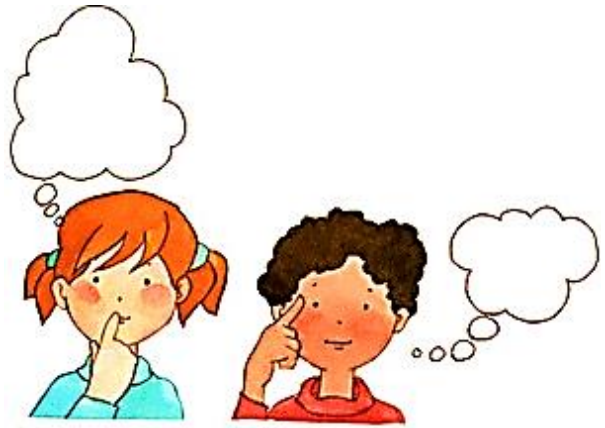

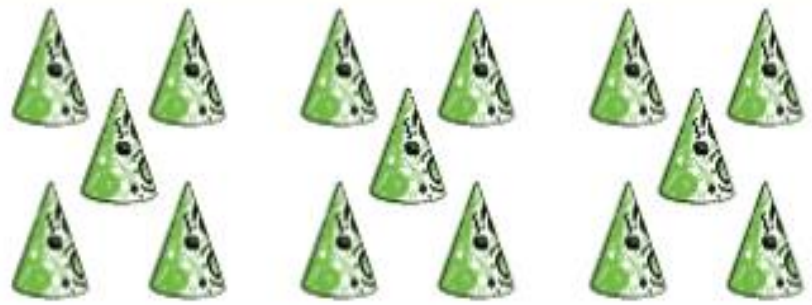

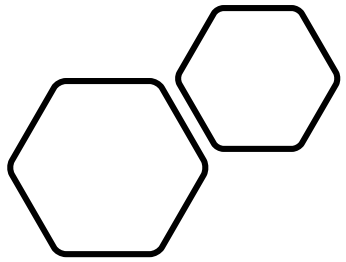

¿Cuántos gorros de cumpleaños hay?

Hay ☐ gorros.

Completa la secuencia de números escribiendo los que faltan en los cuadritos en blanco:

5	6		8	9		11	12			15

3		5		7	8		10		12	

		4		6			9			

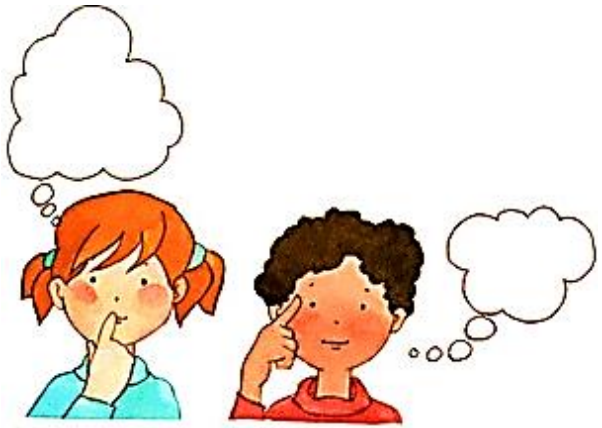

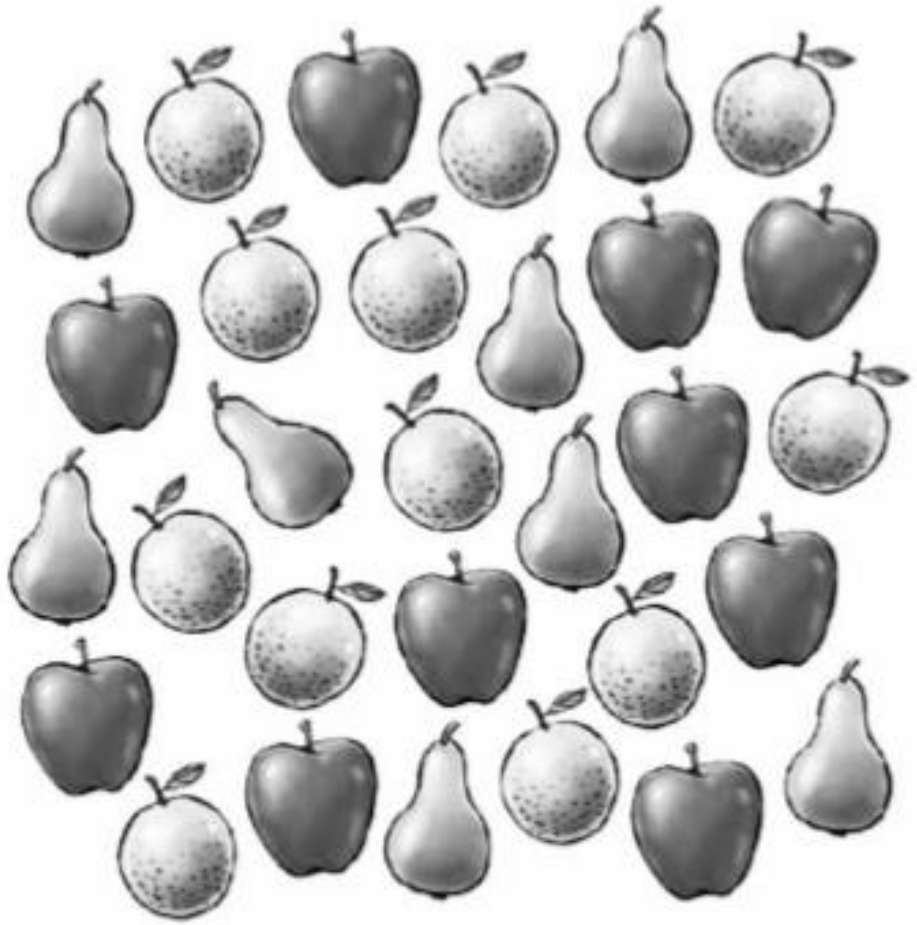

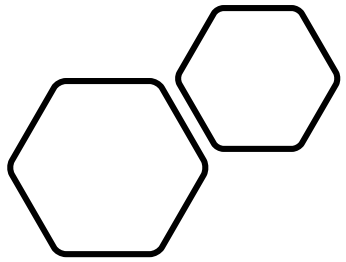

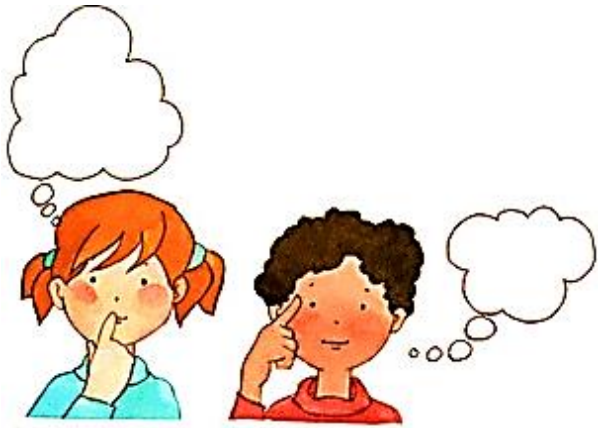

En esta colección de frutas hay peras, naranjas y manzanas.

- Encierra con una cuerda de color rojo 5 naranjas.
- Encierra con una cuerda de color verde 4 manzanas.

Escalera al...

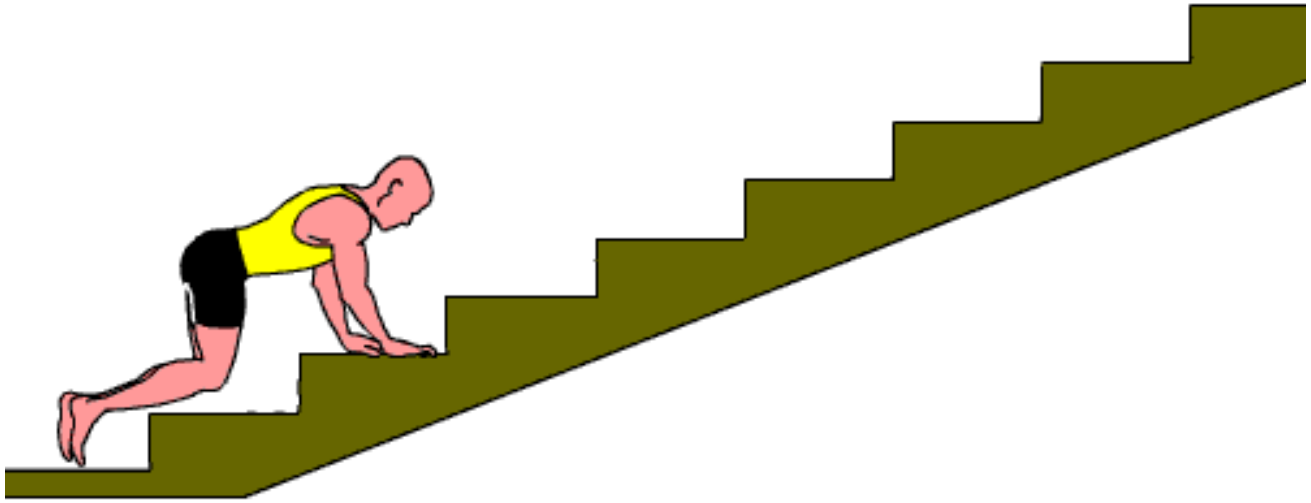

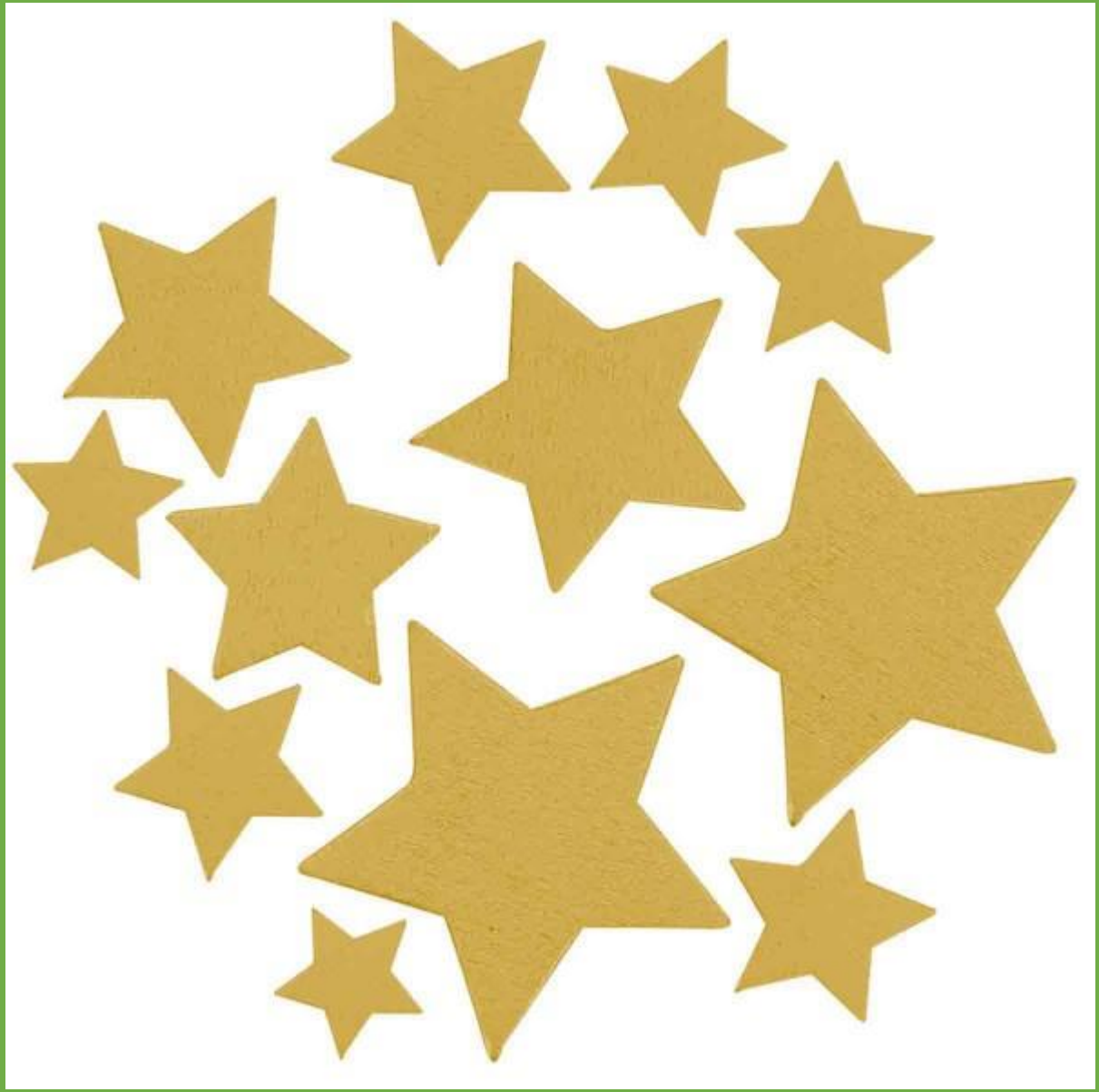

ÉXITO

Evaluémonos...

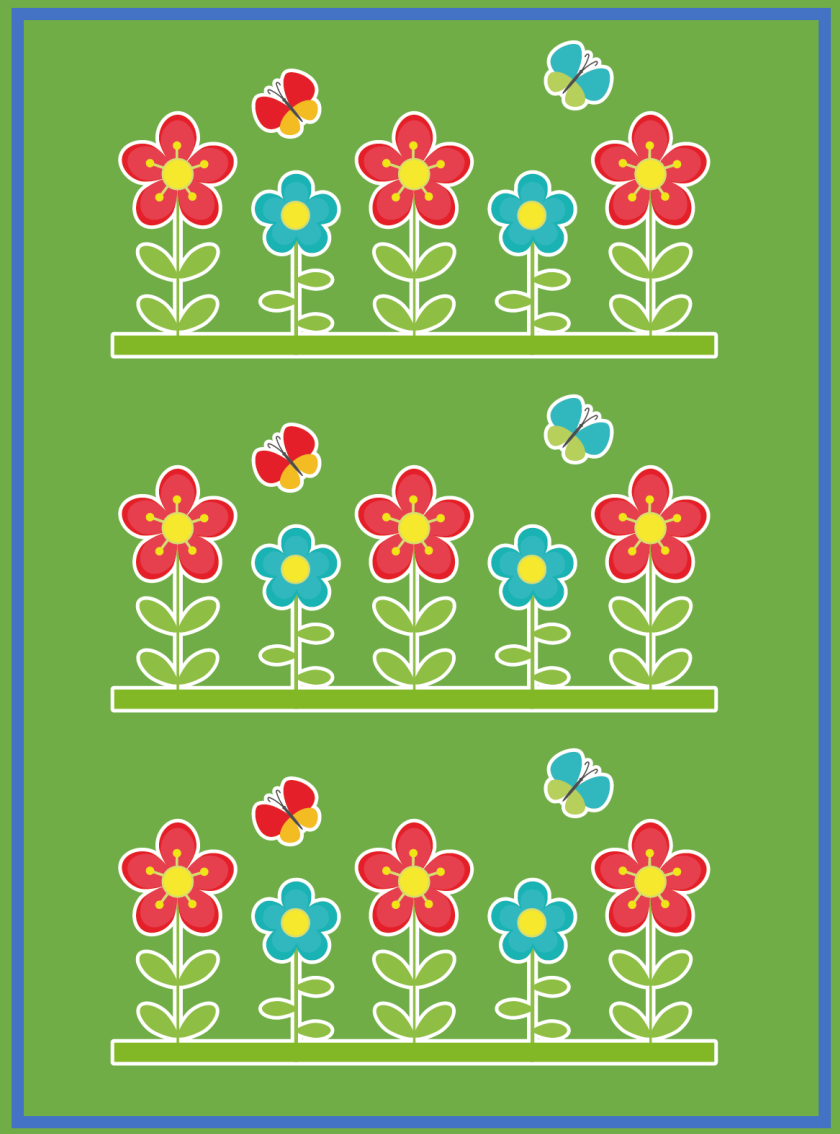

- En la imagen se muestran:

- A) 10 estrellas
- B) 12 estrellas
- C) 11 estrellas

Evaluémonos…

- ¿Cuántas flores hay en la imagen?

- A) 15 flores
- B) 12 flores
- C) 11 flores

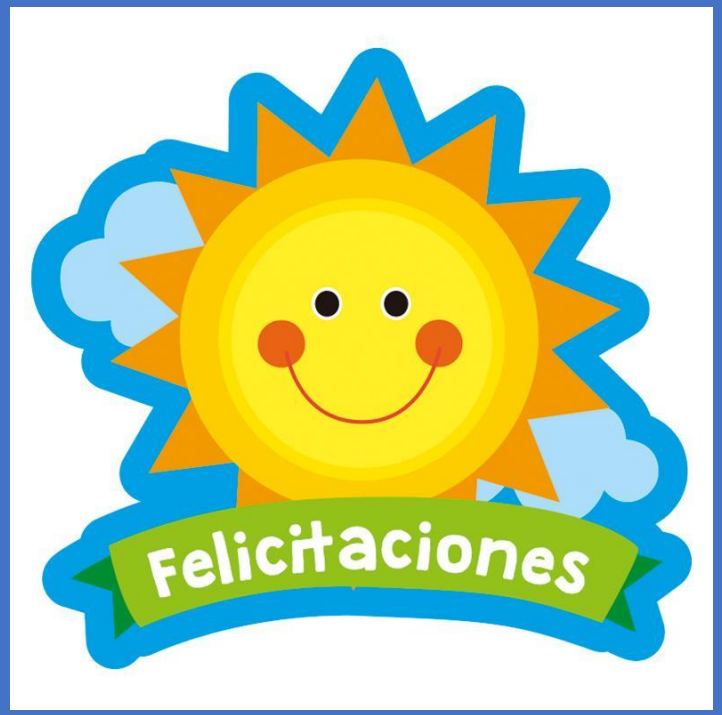
Felicitaciones

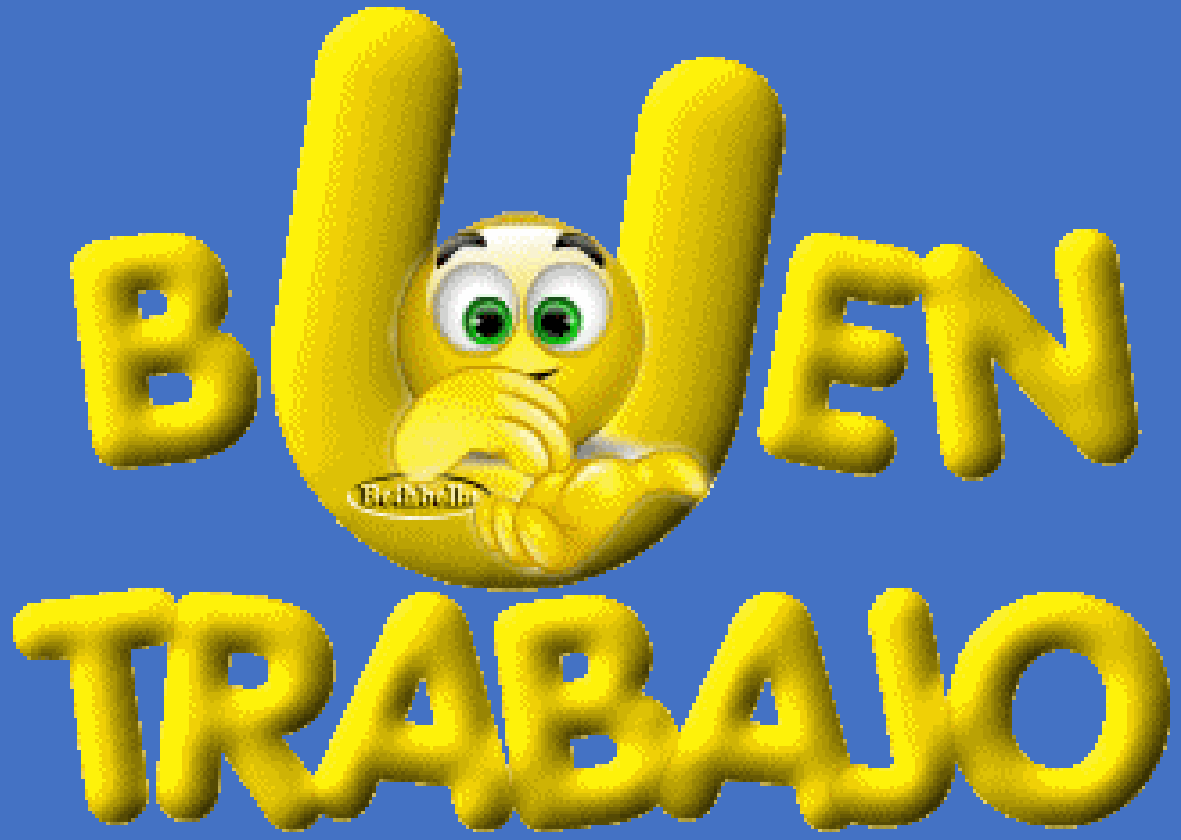
BUEN
TRABAJO